VESTIBUL DES NIEDERÖST. STÄNDEHAUSES (LANDTAGSGEBÄUDE) I. HERRENGASSE 15.

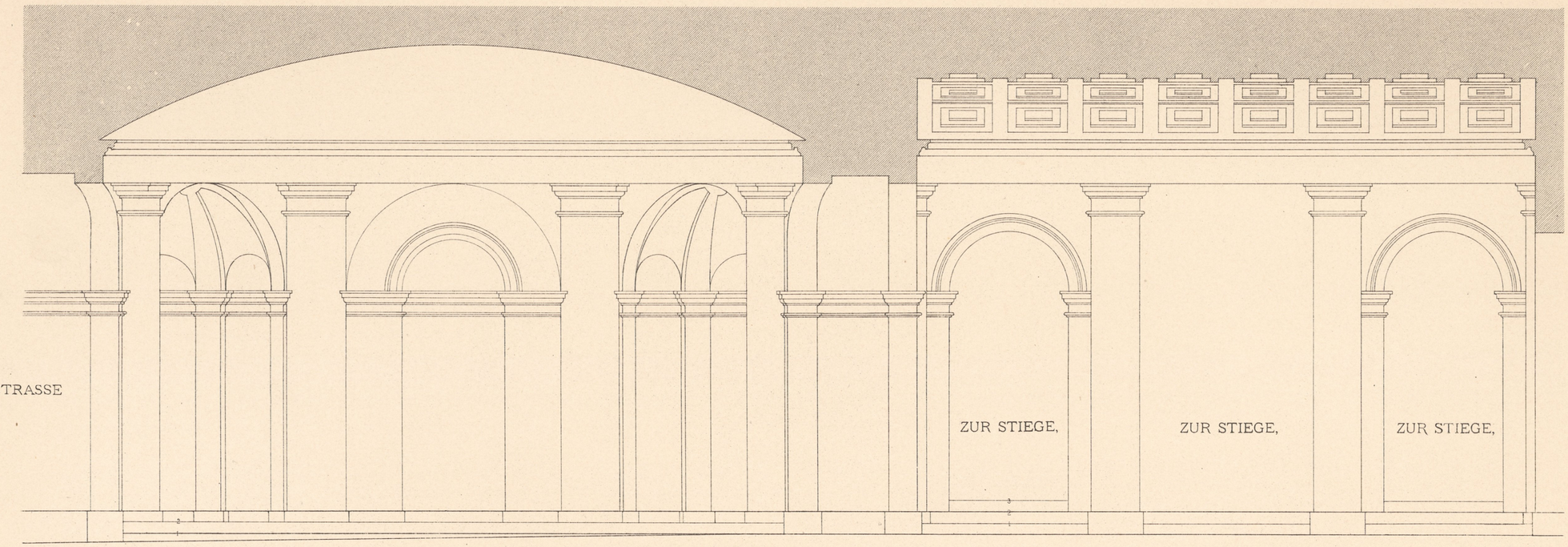

LÄNGENSCHNITT NACH A. B.

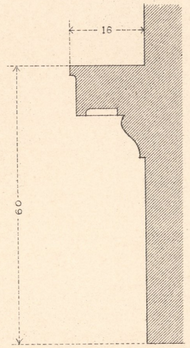

ARCHITRAV UND KÄMPFER
ÜBER DEN ¾ SÄULEN.

1/10 NAT. GRÖSSE.

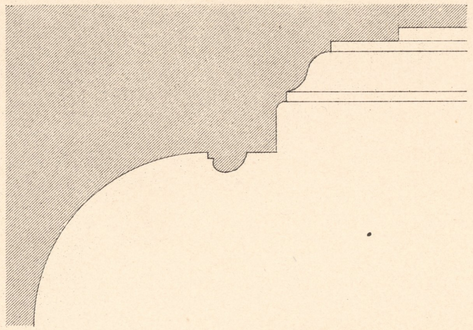

PROFIL DER CASSETTEN
QUERSCHNITT C. D. (BLATT 6.)

PROFIL DER CASSETTEN BEIM
TONNENGEWÖLBE IM QUERSCHNITT C. D.

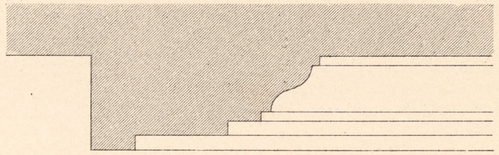

1/5 NAT. GRÖSSE.

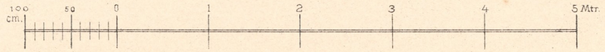

MASSTAB FÜR DEN SCHNITT.

TECHNISCHE HOCHSCHULE GRAZ
LEHRKANZEL FÜR BAUKUNST II

LITHOGRAPHIE VON HAUFLER, SCHMUTTERER & Co. WIEN III

DEPOSÉ.

VERLAG VON ANTON SCHROLL & Co. WIEN

VESTIBUL IM NIEDERÖSTERR. LANDTAGSGEBÄUDE,

I., HERRENGASSE No.

QUERSCHNITT NACH C. D.

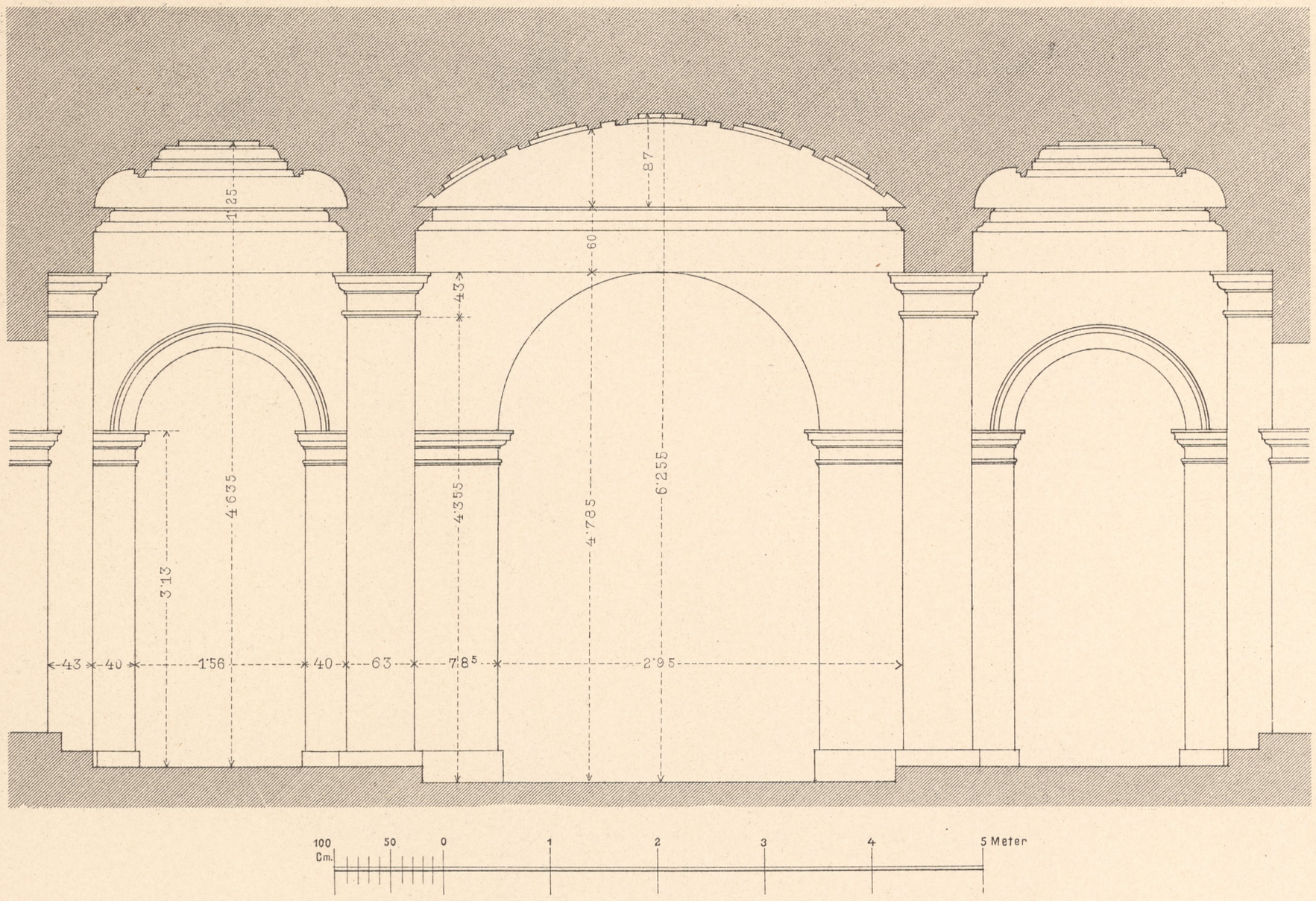

GRUNDRISS

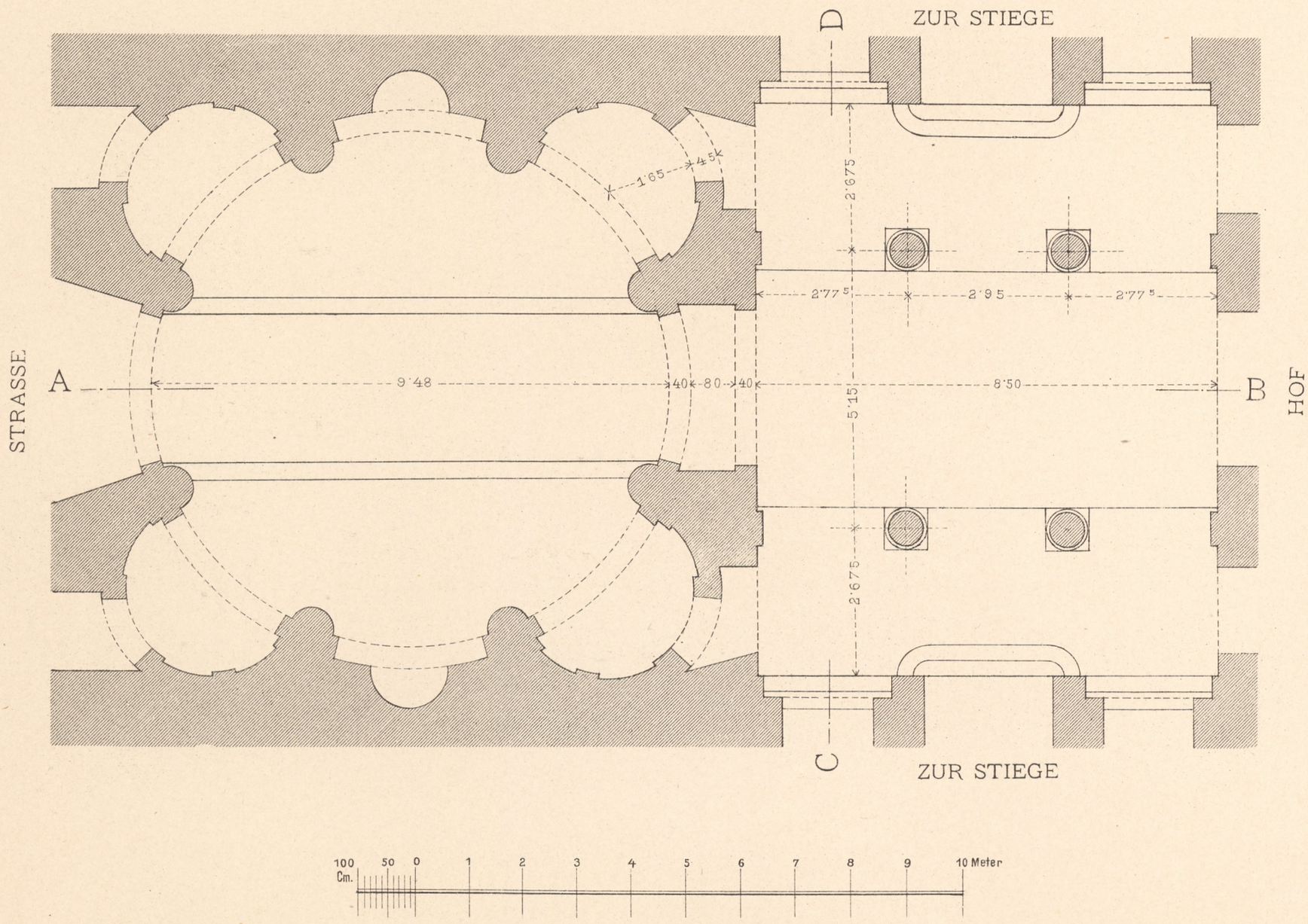

TECHNISCHE HOCHSCHULE GRAZ
LEHRKANZEL FÜR BAUKUNST II

LITHOGRAPHIE VON HAUFLER, SCHMUTTERER & Co. WIEN III. DEPOSÉ. VERLAG VON ANTON SCHROLL & Co. WIEN